Nom:

Classe:

Compte les doigts, remplis les cases et écris la réponse.

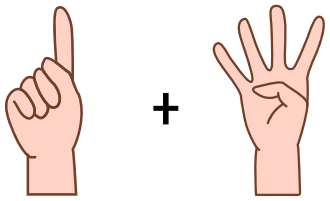

+ + =

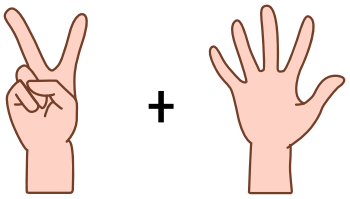

+ + =

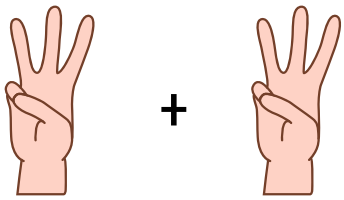

+ + =

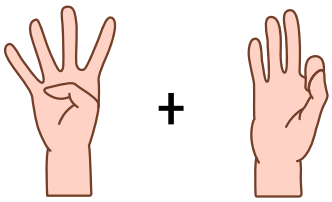

+ + =

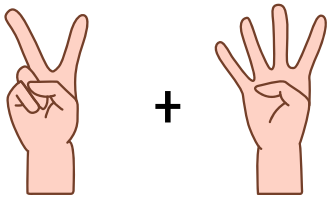

+ + =

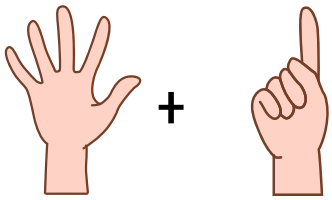

+ + =

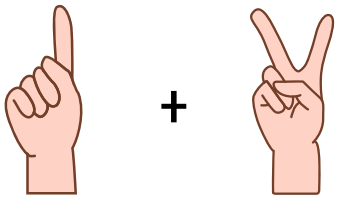

+ + =

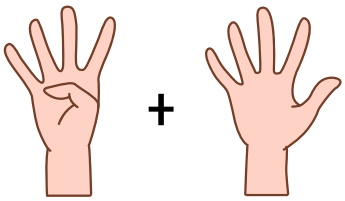

+ + =